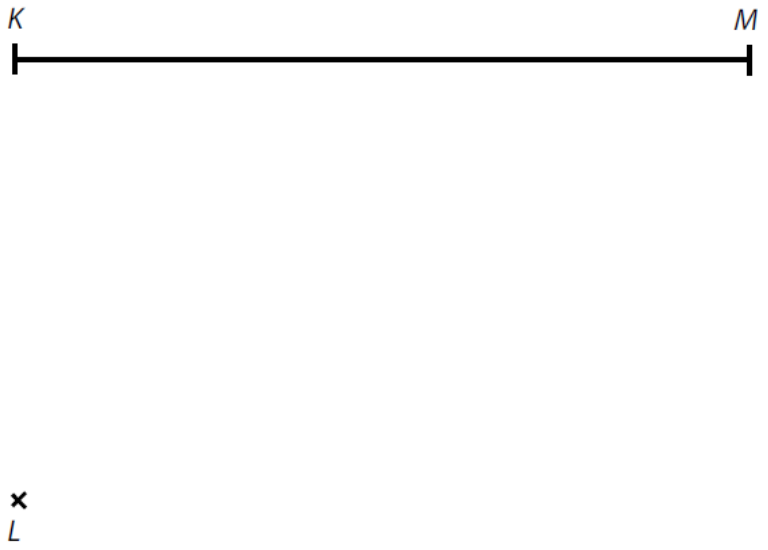

Výchozí text a obrázek k úloze 09

Doporučení: Rýsujte přímo **do záznamového archu**.

V rovině leží bod *L* a úsečka *KM*.

max. 2 body

9 **Na úsečce *KM* sestrojte takový bod *P*, aby úhly *KLP* a *PLM* byly shodné. Oba úhly narýsujte.**

V záznamovém archu obtáhněte vše **propisovací tužkou** (rovné čáry, oblouky i písmena).

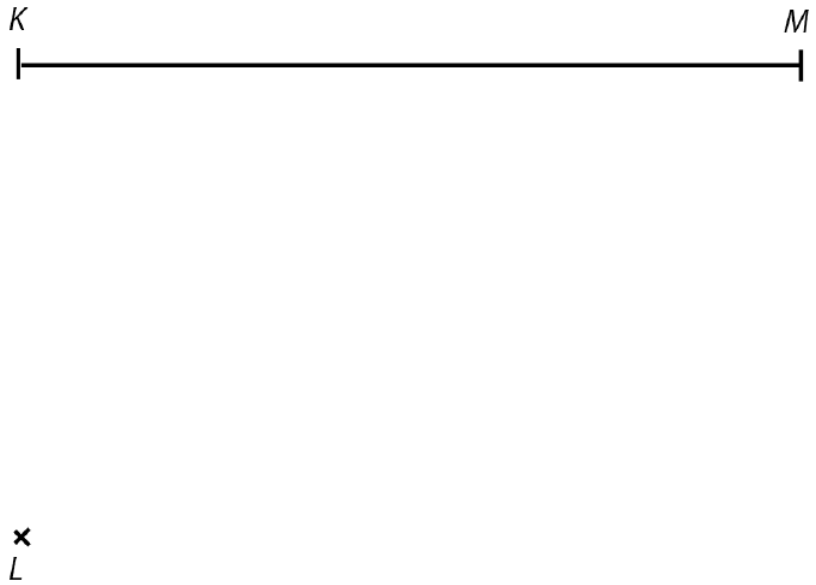

9 Obtáhněte vše propisovací tužkou.

Řešení 9

9	Zvýrazněte vše propisovací tužkou
max. 2 b.	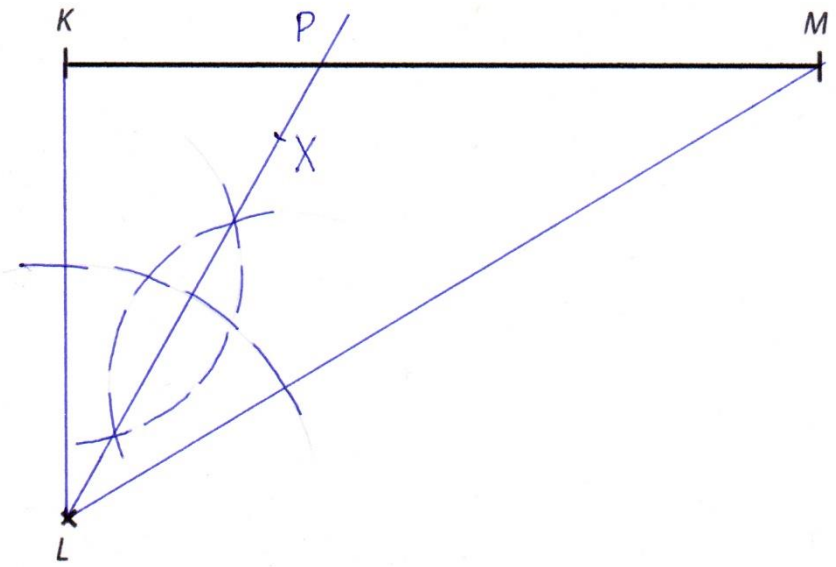

Postup 9

1) ↦ LK ; rameno úhlu KLP

2) ↦ LM; rameno úhlu PLM

3) ↦ LX; osa úhlu KLM

4) P; P∈ ↦ LX ∩ KM

Diskuse

1 řešení

Záznamový arch

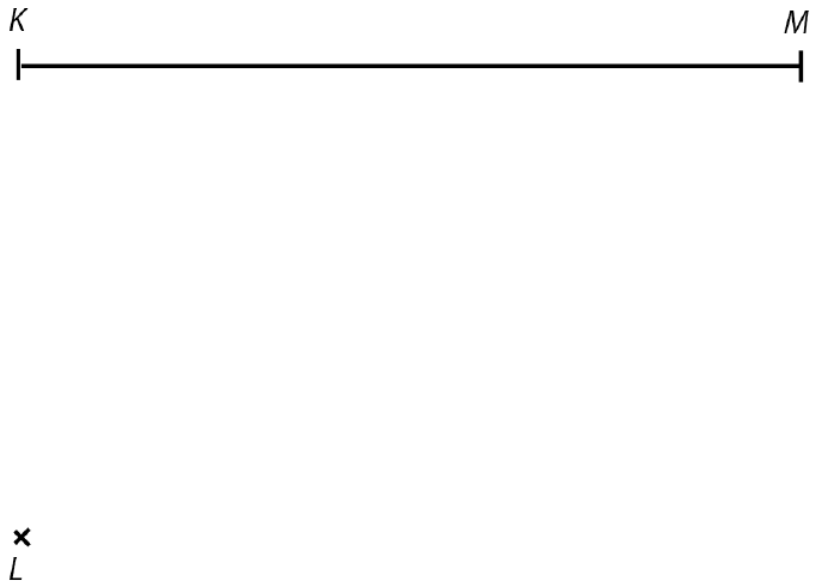

9 Obtáhněte vše propisovací tužkou.

V záznamovém archu obtáhněte vše (čáry, kružnice i písmena) **propisovací tužkou**.